Klasa ..... Uczeń: .....

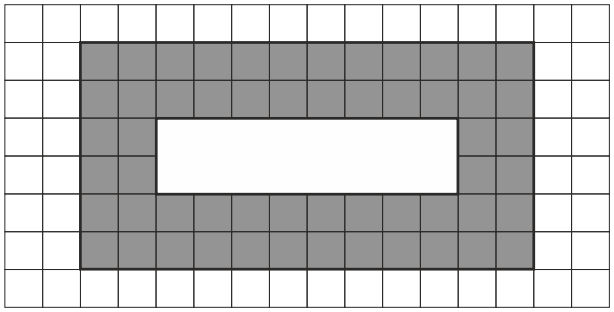

Zad. 1 Oblicz pole figury *zamalowanej*.

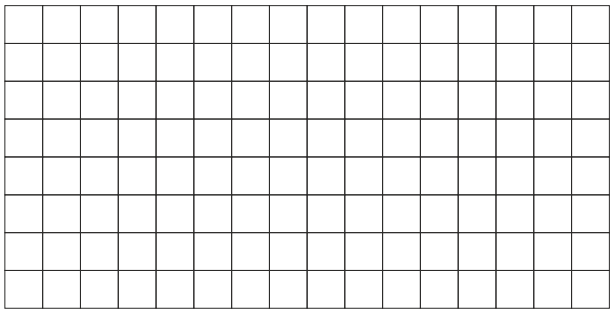

Zad. 2 Narysuj równoległobok o podstawie 5 cm i wysokości 2 cm. Oblicz pole powierzchni tego równoległoboku.

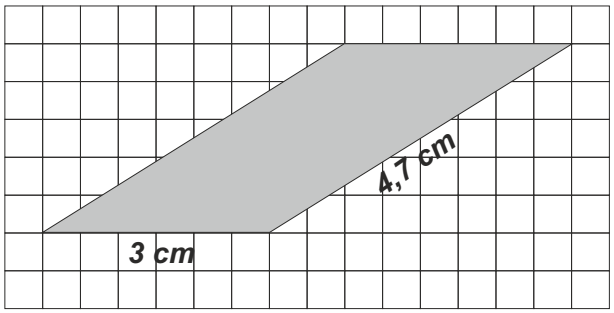

Zad. 3 Oblicz pole powierzchni tego równoległoboku:

Zad. 4 Oblicz pole powierzchni tej figury:

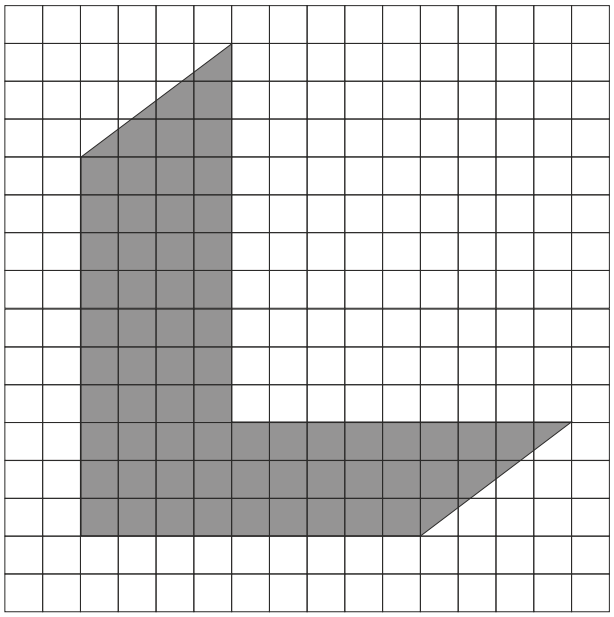

Klasa ..... Uczeń: .....

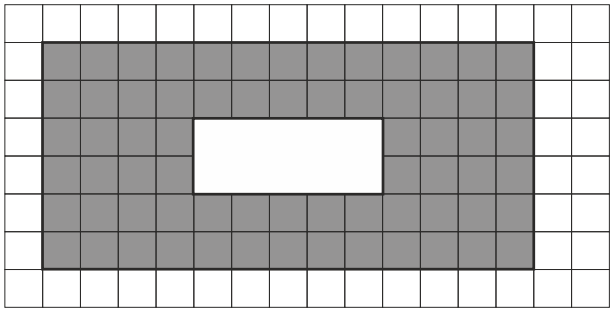

Zad. 1 Oblicz pole figury *zamalowanej*.

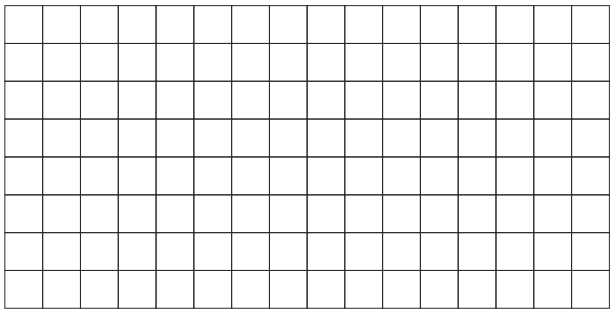

Zad. 2 Narysuj równoległobok o podstawie 6 cm i wysokości 3 cm. Oblicz pole powierzchni tego równoległoboku.

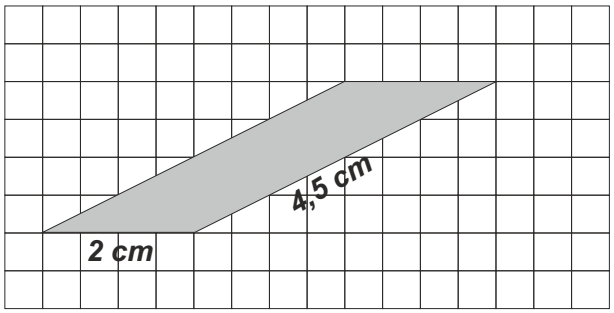

Zad. 3 Oblicz pole powierzchni tego równoległoboku:

Zad. 4 Oblicz pole powierzchni tej figury:

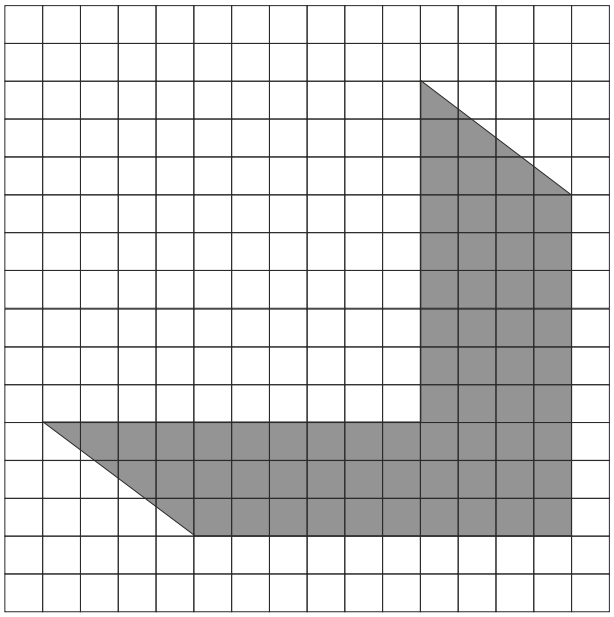

Klasa ..... Uczeń: .....

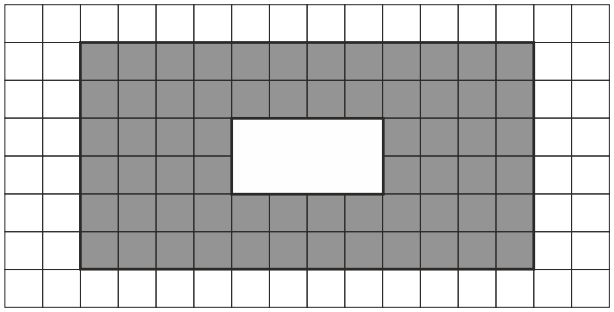

Zad. 1 Oblicz pole figury *zamalowanej*.

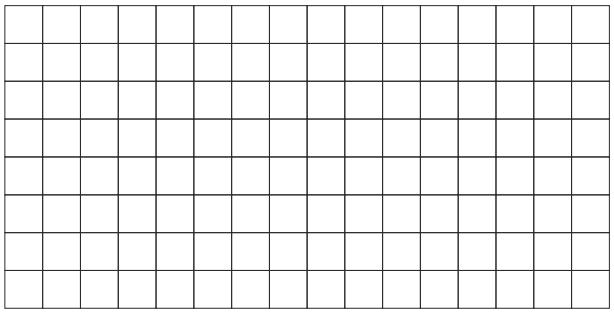

Zad. 2 Narysuj równoległobok o podstawie 5 cm i wysokości 3 cm. Oblicz pole powierzchni tego równoległoboku.

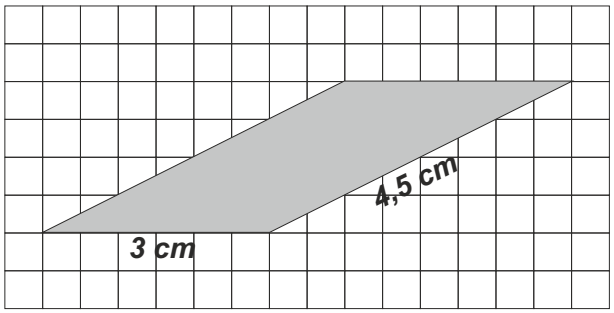

Zad. 3 Oblicz pole powierzchni tego równoległoboku:

Zad. 4 Oblicz pole powierzchni tej figury:

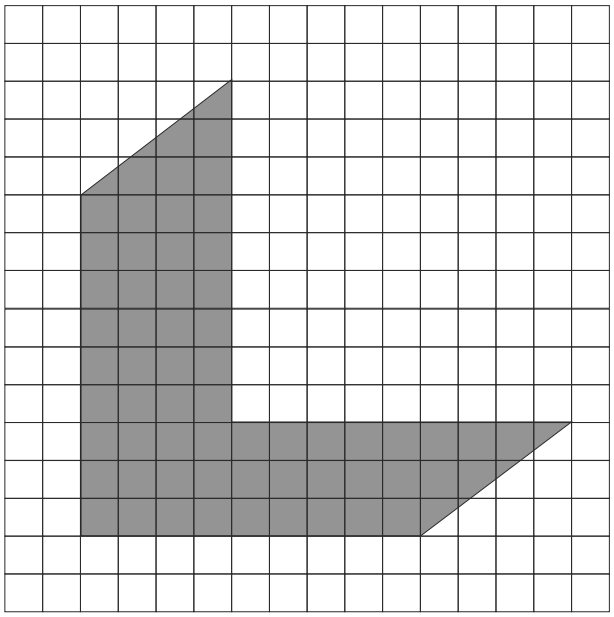

Klasa ..... Uczeń: .....

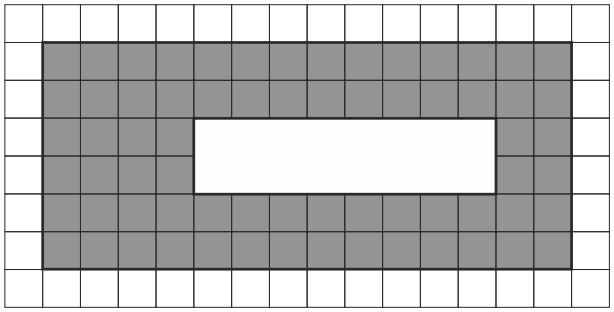

Zad. 1 Oblicz pole figury *zamalowanej*.

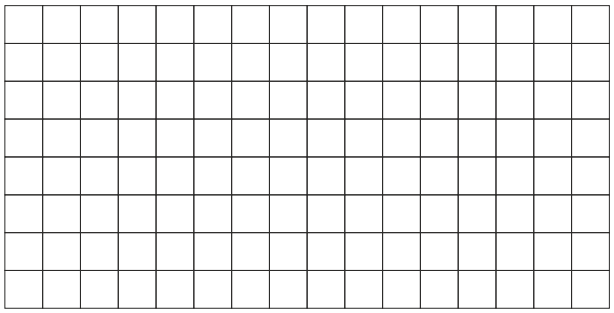

Zad. 2 Narysuj równoległobok o podstawie 4 cm i wysokości 2 cm. Oblicz pole powierzchni tego równoległoboku.

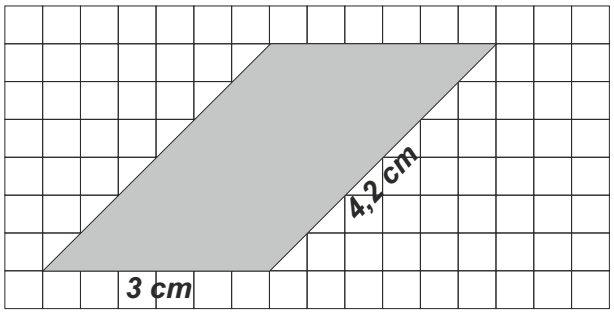

Zad. 4 Oblicz pole powierzchni tego równoległoboku:

Zad. 4 Oblicz pole powierzchni tej figury:

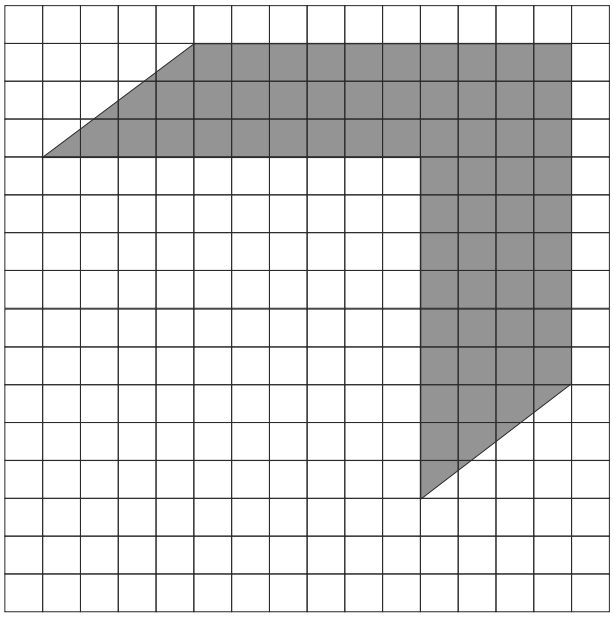